PHIẾU BÀI TẬP

MÔN TOÁN LỚP 1 – TUẦN 9

SỐ 9 (TIẾT 2). SỐ 0. SỐ 10 (TIẾT 1)

Họ và tên: …….

Lớp: …… STT: ……..

Bài 1:

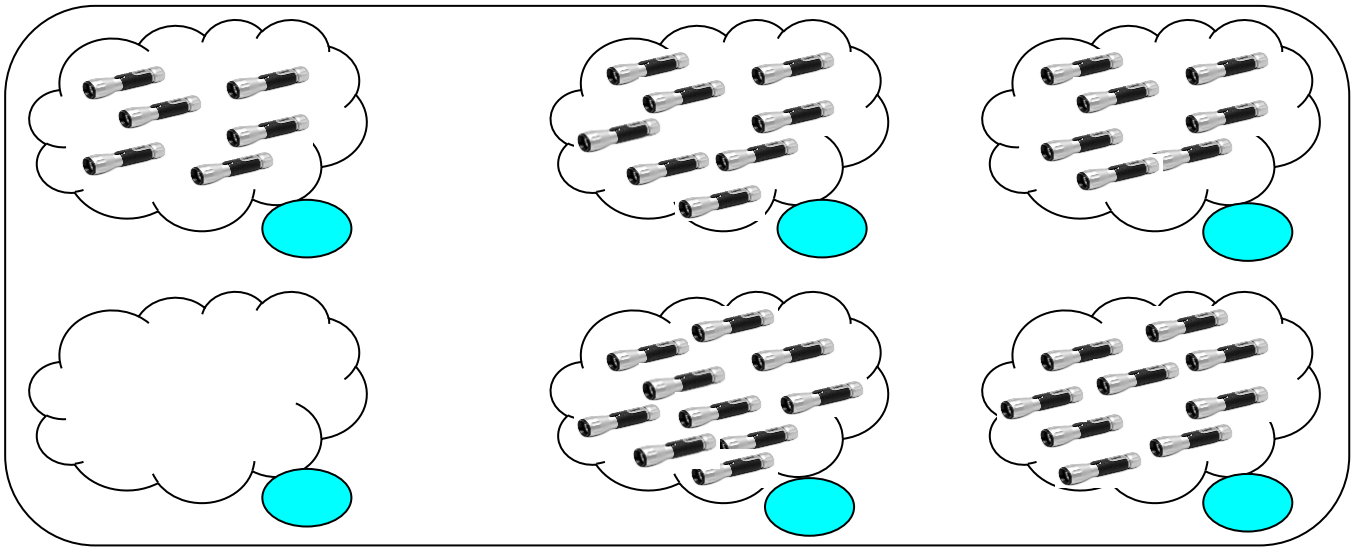

Em hãy điền số vào ô trống cạnh mỗi đám mây.

Bài 2:

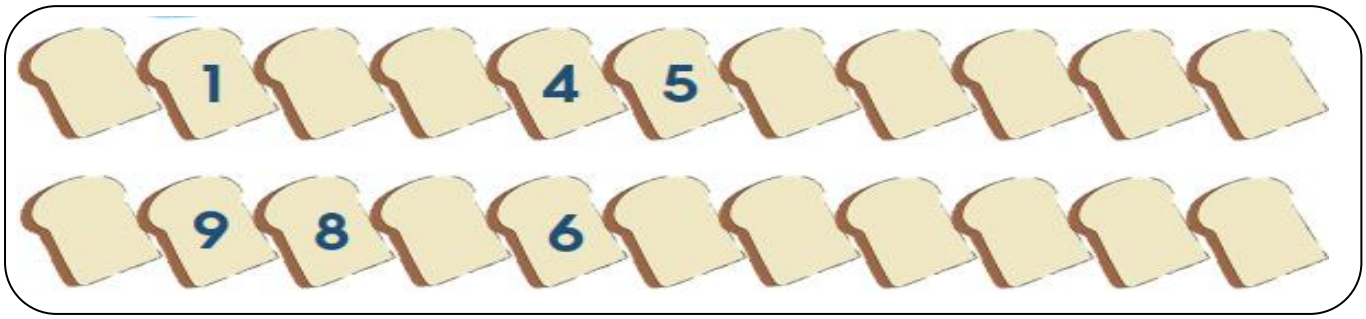

Em hãy hoàn thành dãy số sau:

Bài 3:

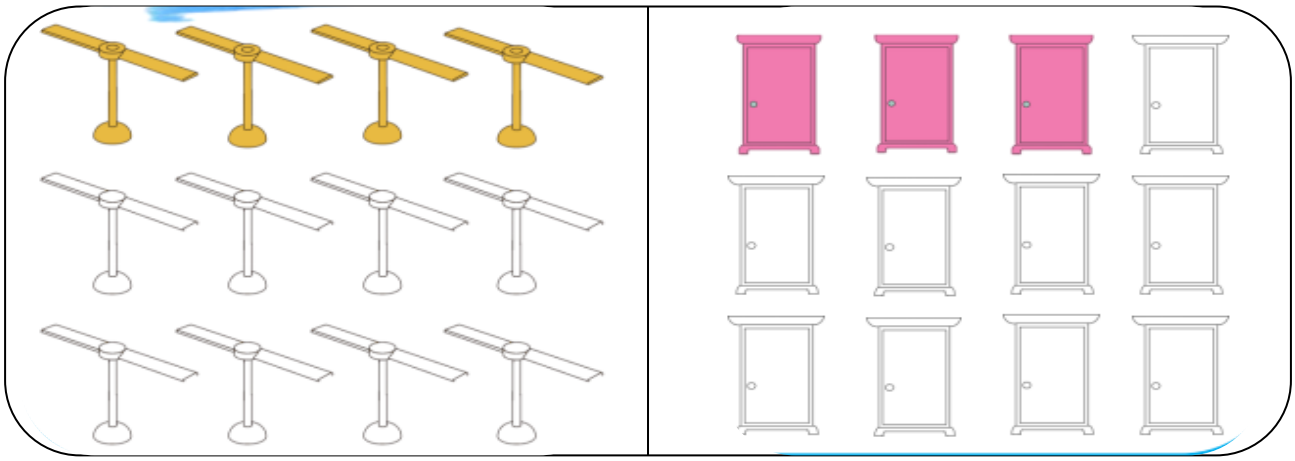

Em hãy tô tiếp để đủ 9

Bài 4:

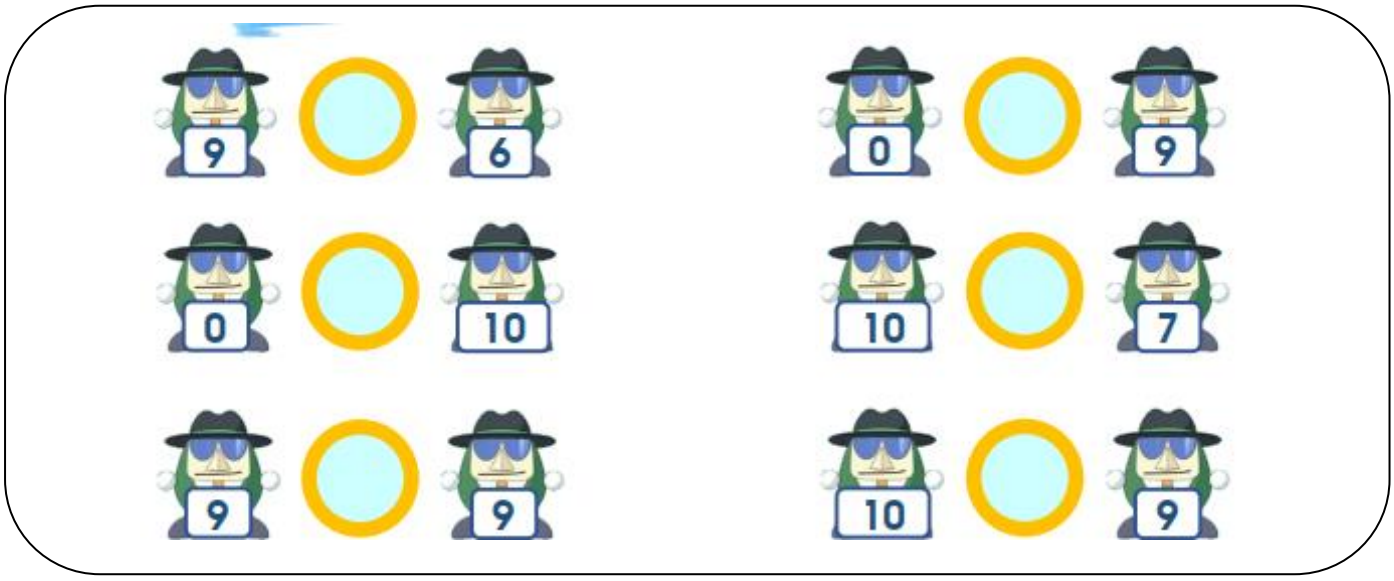

Em hãy đánh dấu >, <, = thích hợp vào ô trống.

Bài 5:

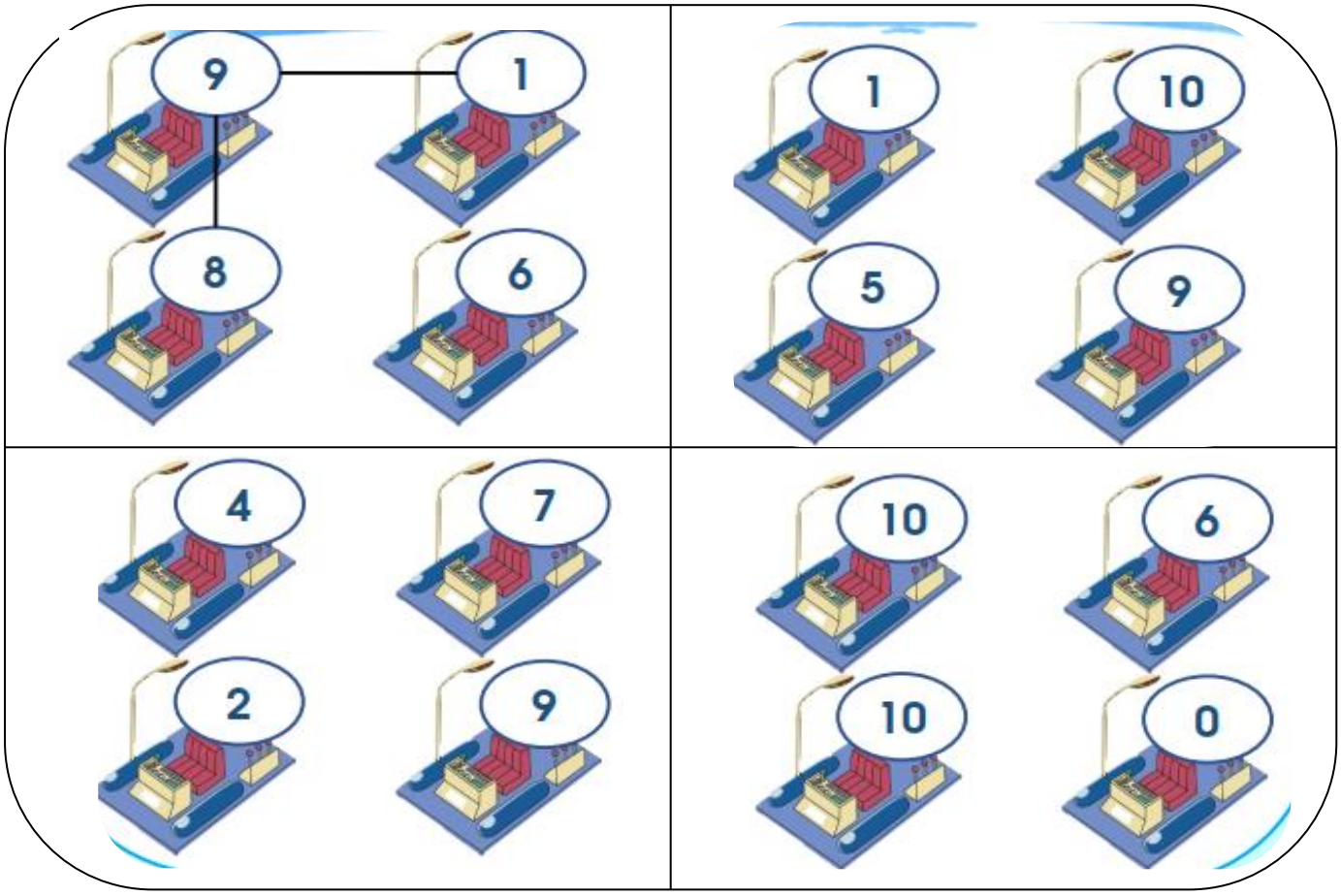

Em hãy nối các cỗ máy thời gian để tạo thành sơ đồ tách gộp số (theo mẫu).